Ordne nach der Größe:

41 29 19 85 73 64 9 99 90

___ ___ ___ ___ ___ ___ ___ ___ ___

Zeichne Punkte. Kannst du sie so ordnen, dass man die Anzahl leicht erkennt?

34 Punkte

43 Punkte

29 Punkte

52 Punkte

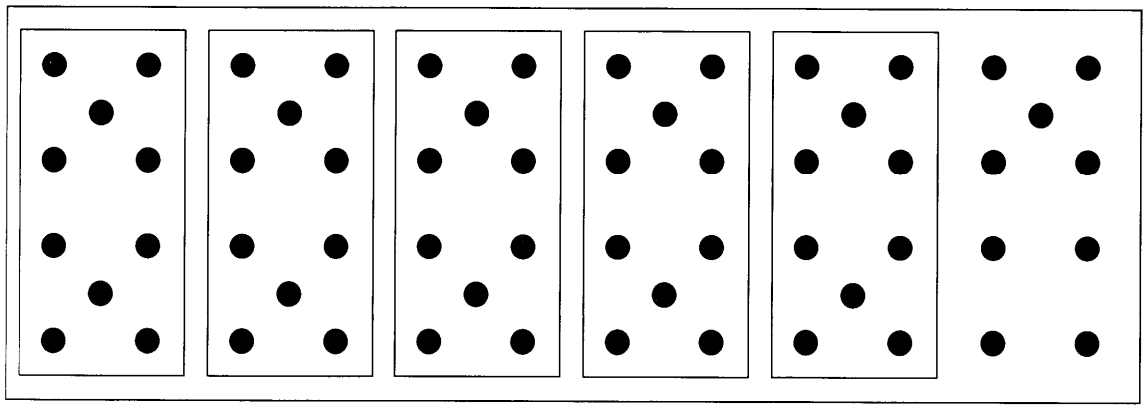

Wie viele? _____

Streiche 13 Punkte weg. Wie viele Punkte sind es jetzt? _____

T.L.