Übungen am Zahlenstrahl

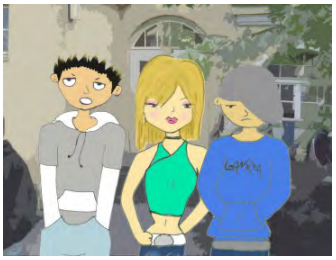

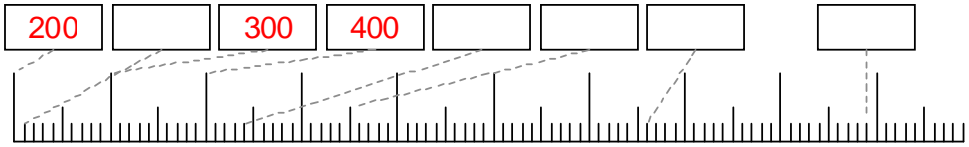

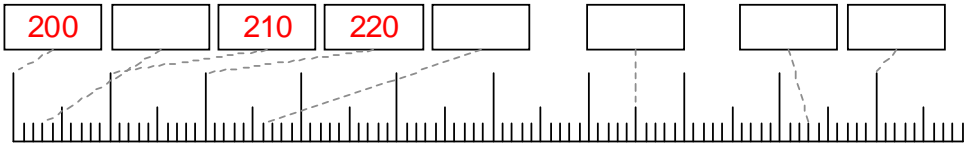

Wie heißen die Zahlen ?

Wie heißt die Zahl in der Mitte?

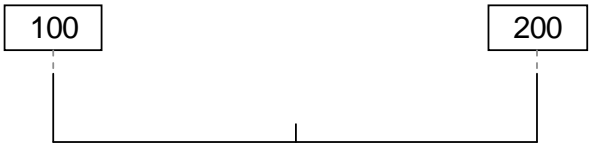

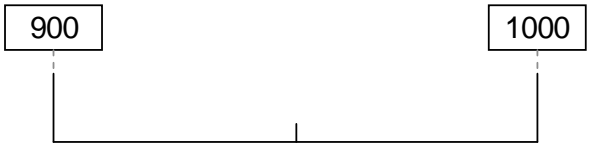

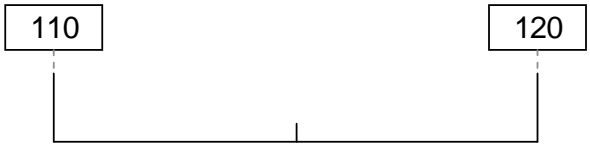

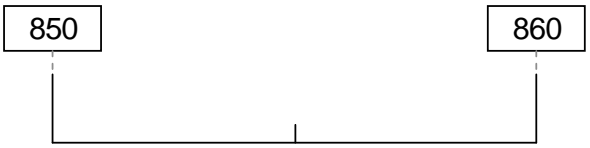

Setze die Zahlenreihen fort!

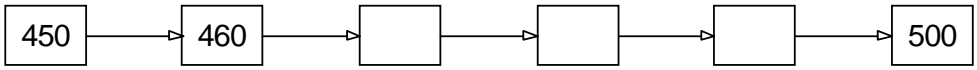

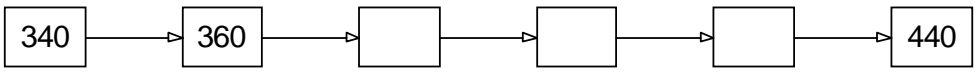

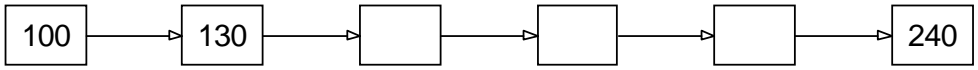