Mengen und Anzahl bestimmen

Wie viele Dinge sind es jeweils?
Zähle und schreibe die Zahl daneben.

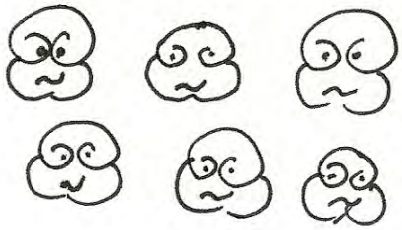

☐

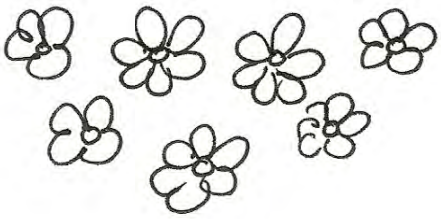

☐

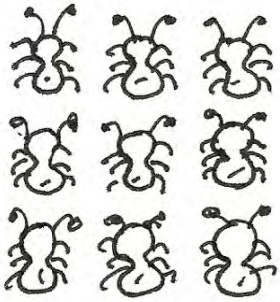

☐

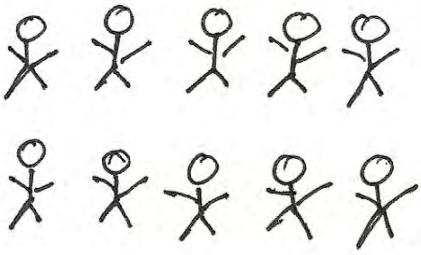

☐

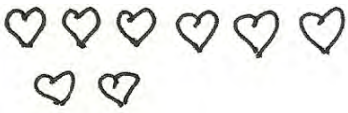

☐

Umkreise so viele Ameisen,
wie die Zahl angibt.

7

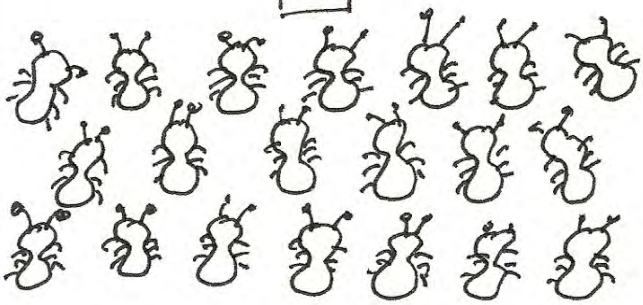

9

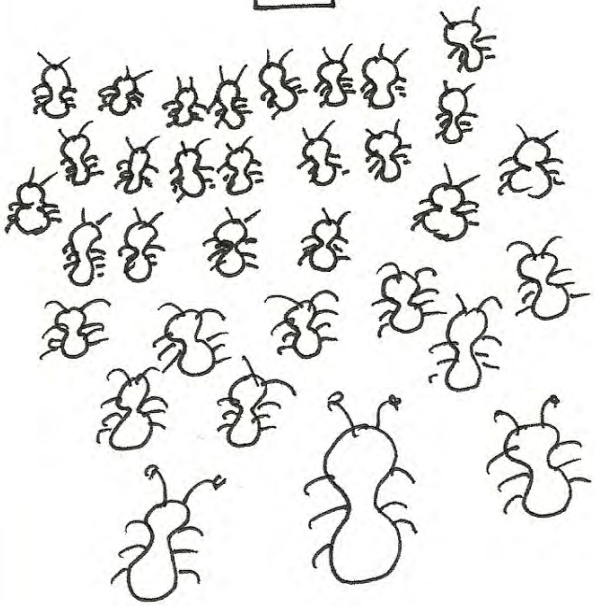